工作紙

14 分物遊戲(一)

日　期：＿＿＿＿＿＿＿＿

我答對了＿＿＿＿題

0 題　1 題　2 題

貼一貼，填一填。

①

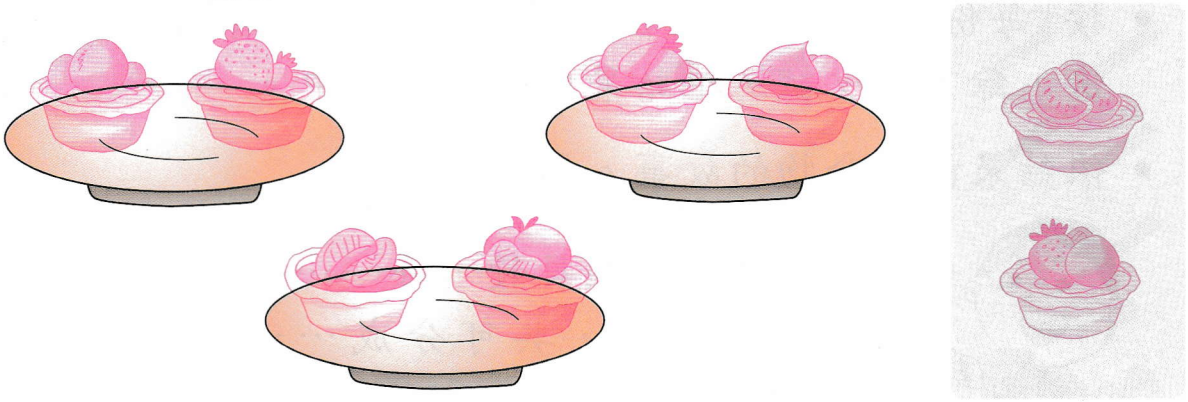

志華把 8 件西餅平均放在 3 隻碟上。試從課本後的貼紙頁中取出西餅圖，依指示貼在下面的碟上，並把餘下的西餅圖貼在 ▢ 上。

每隻碟有 ＿2＿ 件西餅，餘下 ＿2＿ 件西餅。

畫一畫，填一填。

②

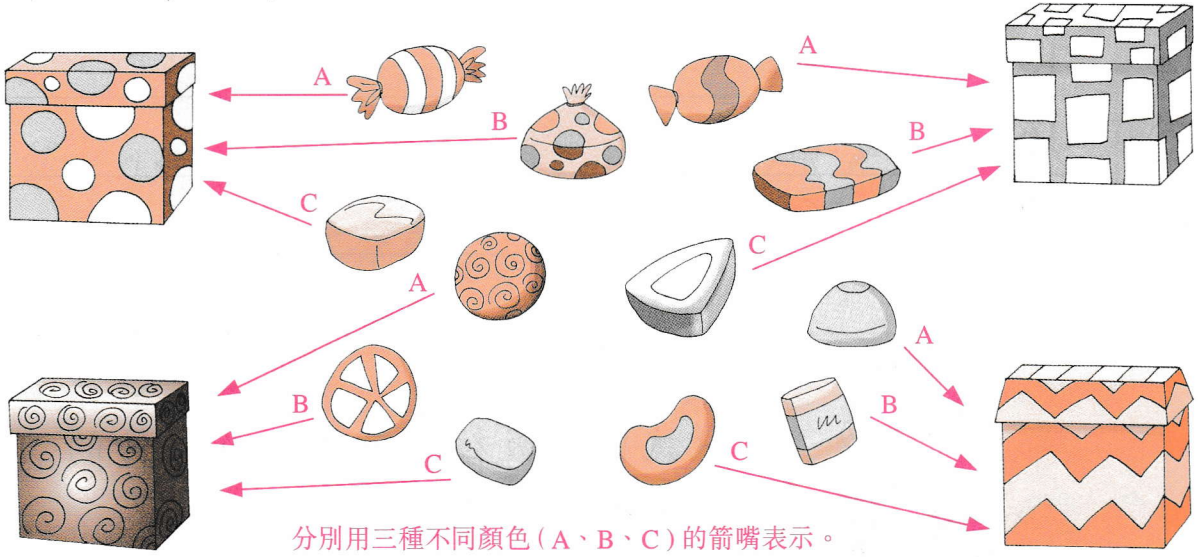

試把 12 粒糖平均放入 4 個禮物盒內，並用不同顏色的 ⟶ 表示分法。

分別用三種不同顏色（A、B、C）的箭嘴表示。

每個禮物盒有 ＿3＿ 粒糖。