25 直線和曲線

姓名：

班別：　　日期：

我答對了：

0-2 題　3-4 題　5 題

畫畫看。

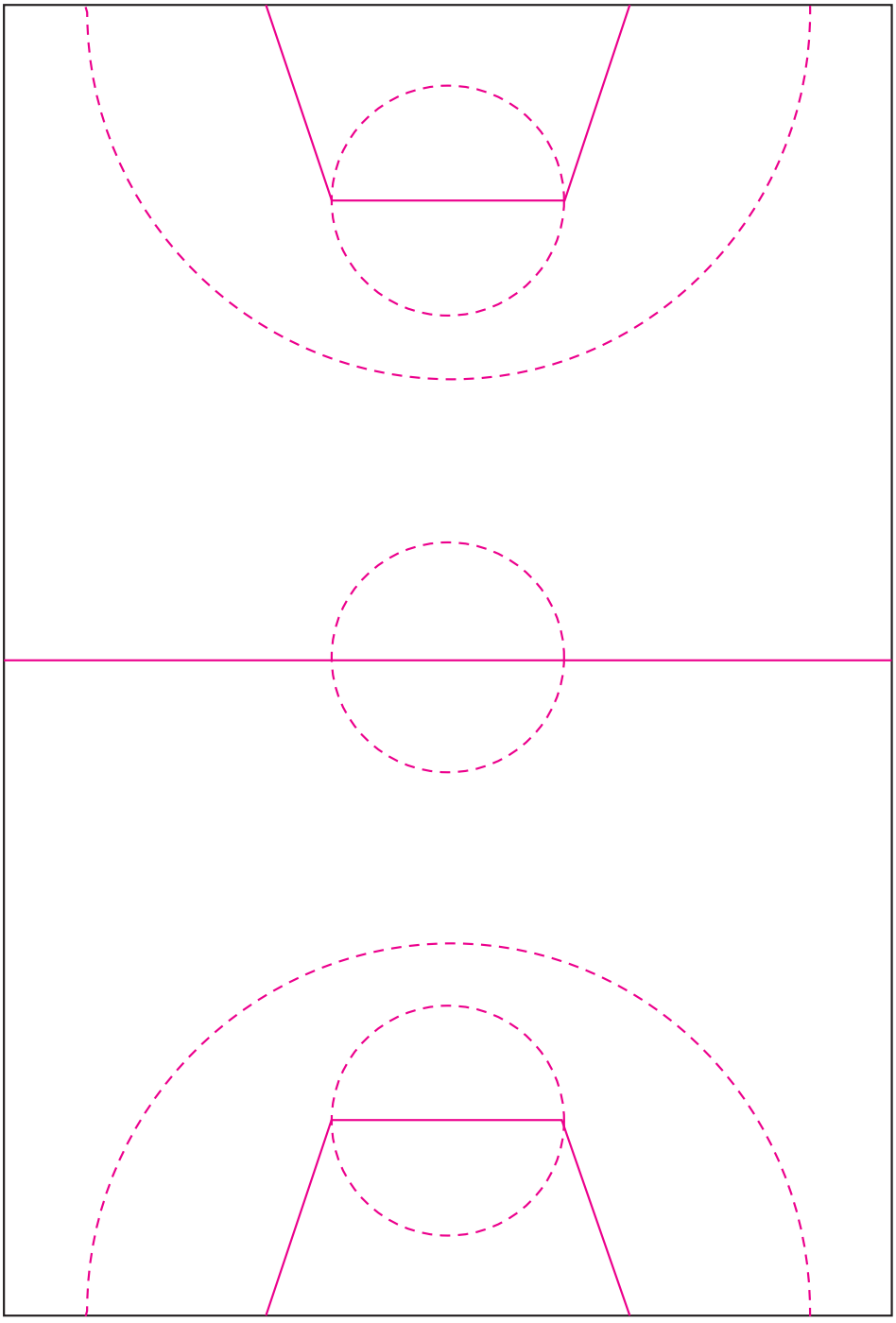

1 在下面的空位內用藍色筆畫出直線，用橙色筆畫出曲線，完成一個籃球場。

—— 表示藍色的直線

- - - 表示橙色的曲線

不必按比例繪畫

或其他合理答案

依指示完成下列各圖。

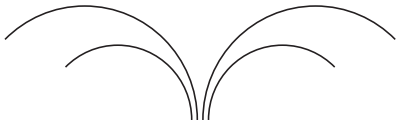

2

加畫直線

這幅圖畫像 略 。

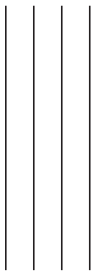

3

加畫曲線

這幅圖畫像 略 。

4 用直線畫出一間小屋。略

5 用曲線畫出一條魚。略