23 長度和距離

姓名：_____

班別：_____ 日期：_____

我答對了：

0-4 題　5-8 題　9-12 題

圈出答案。

1 較長的

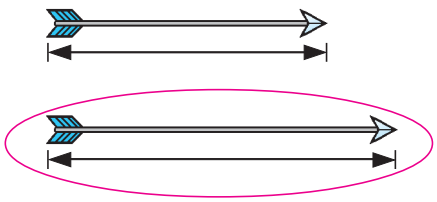

2 較厚的

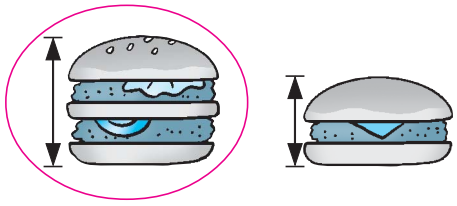

連連看。

3

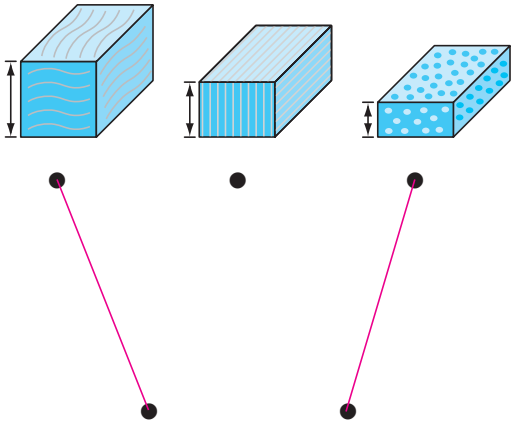

最厚　最薄

4

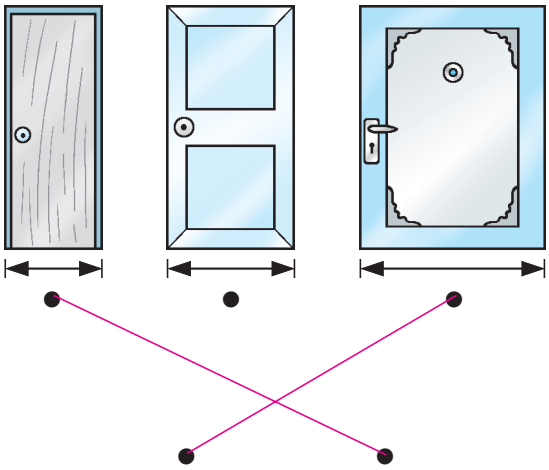

最闊　最窄

5

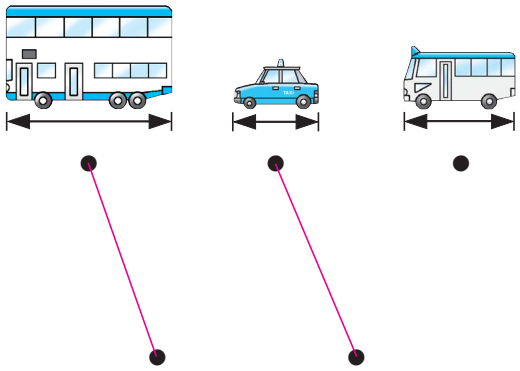

最長　最短

6

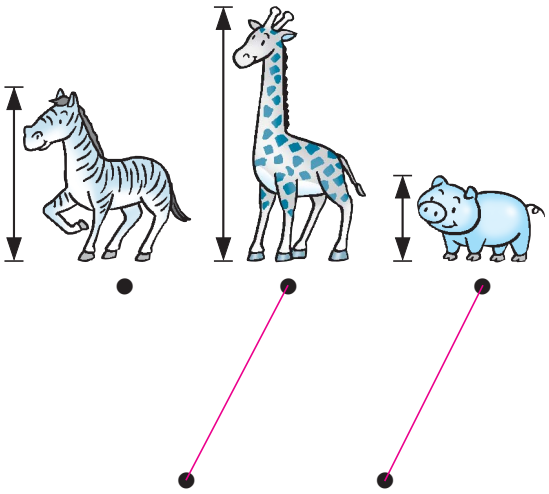

最高　最矮

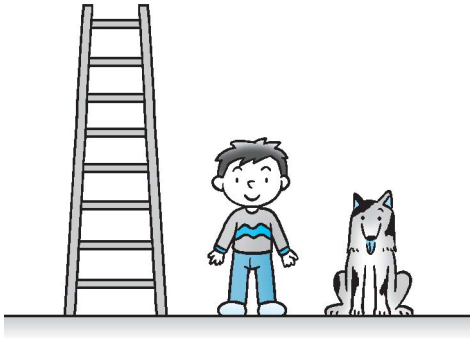

依右圖圈出適當的答案。

7 梯子比小孩（高 / 矮）。

8 小孩比小狗（高 / 矮）。

9 小狗比梯子（高 / 矮）。

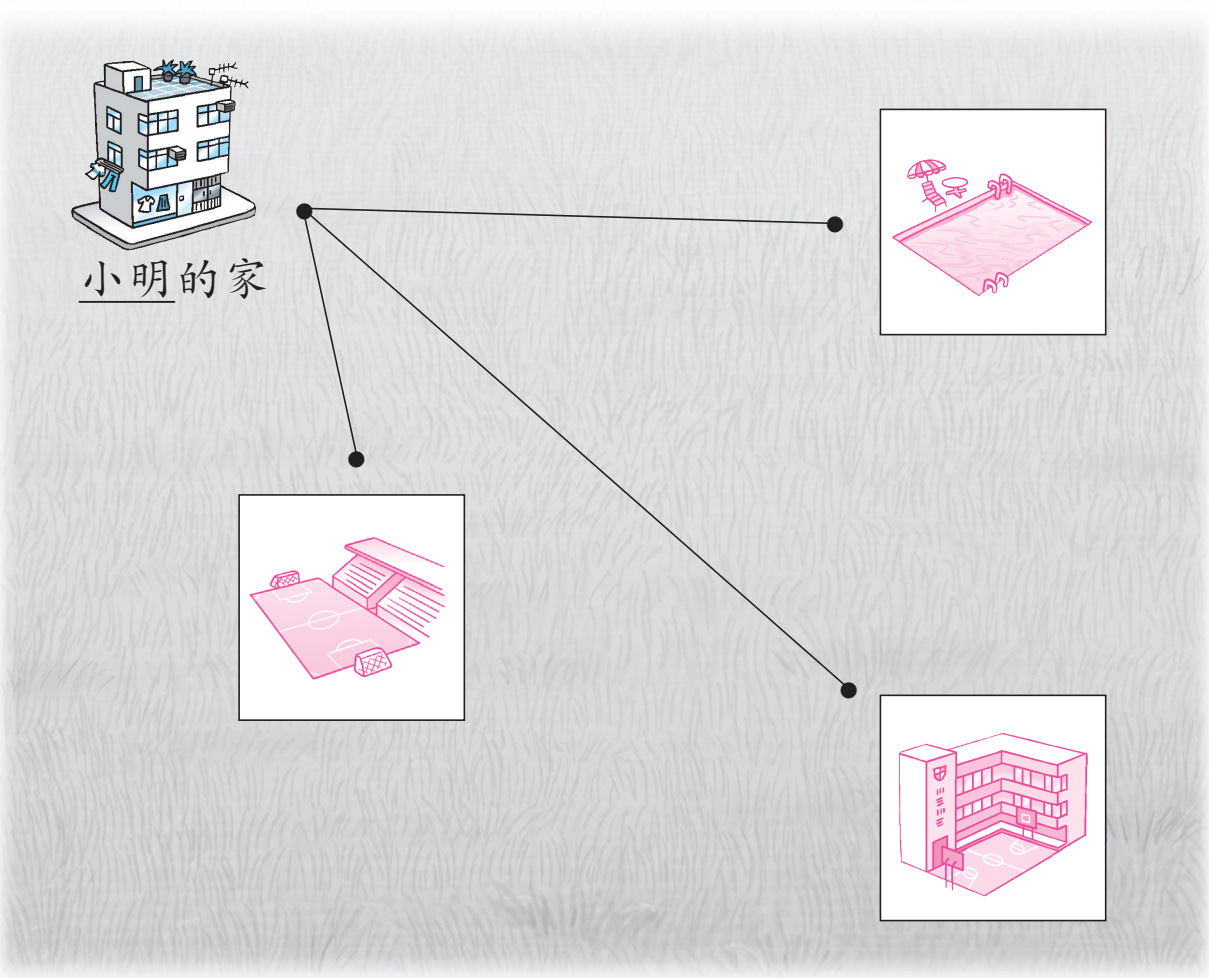

從貼紙頁中取出各種設施圖，依指示貼在下面的空格內。

10 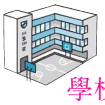
學校 距離 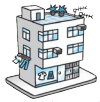
小明的家 最遠。

11 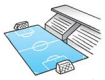
足球場 距離 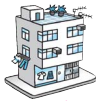
小明的家 最近。

12 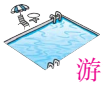
游泳池 在餘下一格的位置。