18 數的基本組合(16 — 18)

姓名：

班別：　　日期：

我答對了：

0-2 題　3-4 題　5-7 題

數一數、填一填。

1

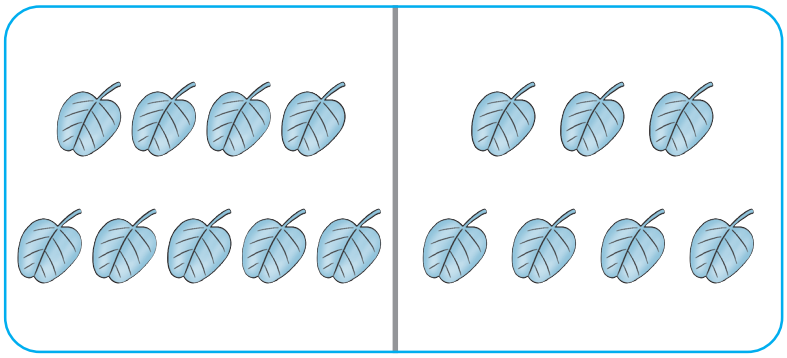

□ + 7 = 16

16 − 7 = □

2

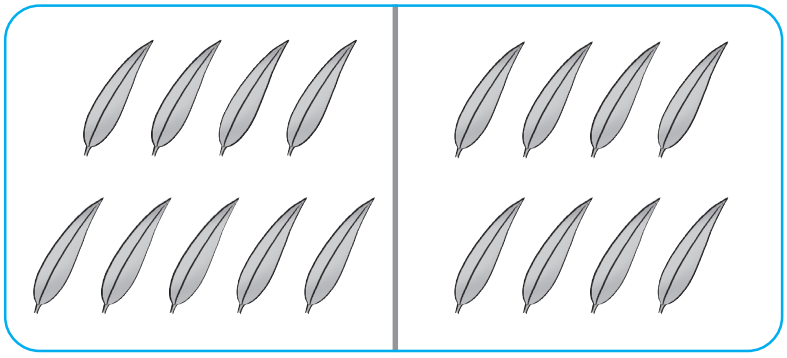

9 + □ = 17

17 − □ = 9

3

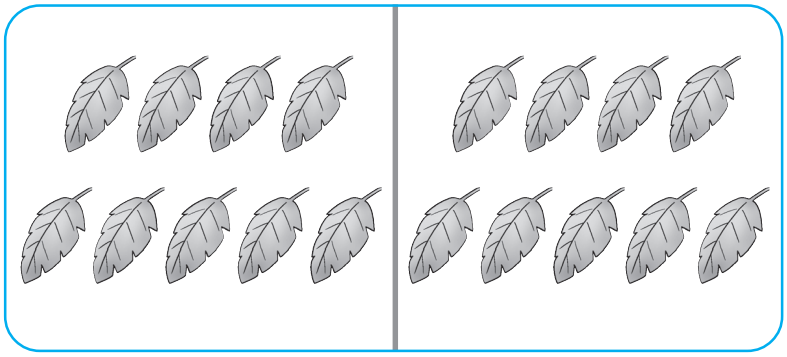

□ + □ = 18

18 − □ = □

4

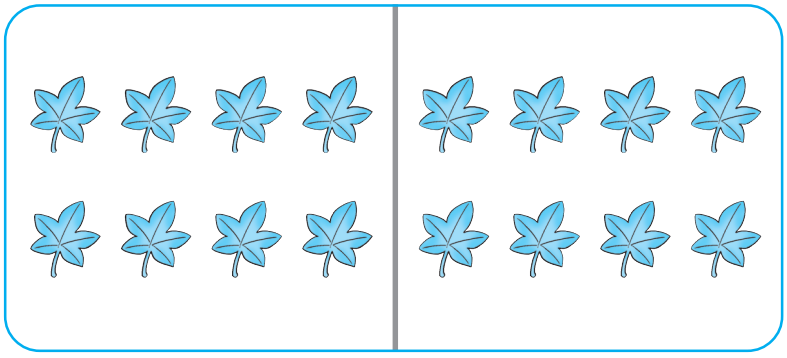

□ + □ = □

□ − □ = □

依指示填色。

5 把是 16 的基本組合的 ☐ 填上顏色。

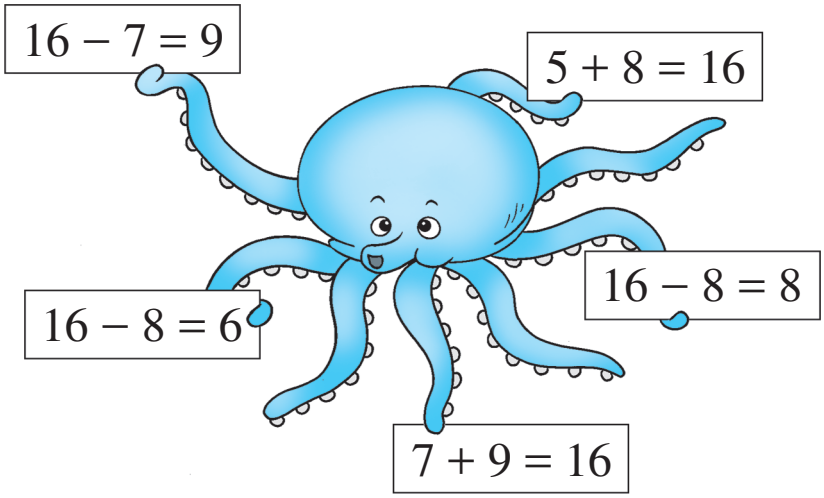

6 把是 17 的基本組合的 ☐ 填上顏色。

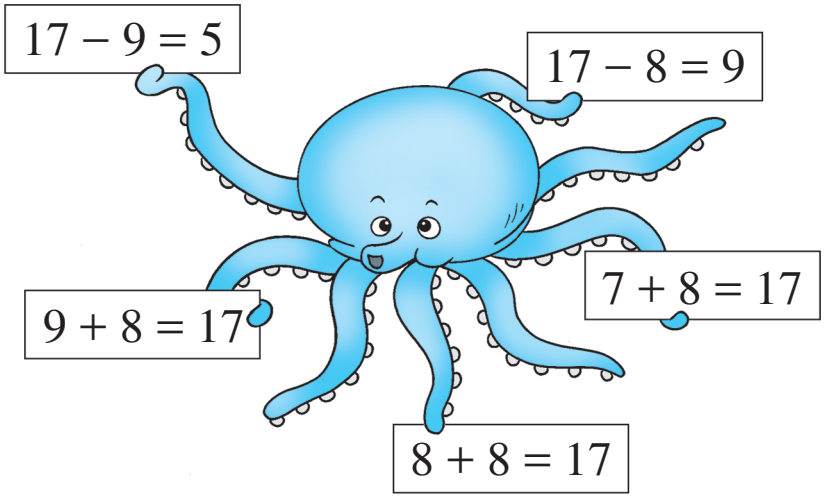

7 把是 18 的基本組合的 ☐ 填上顏色。

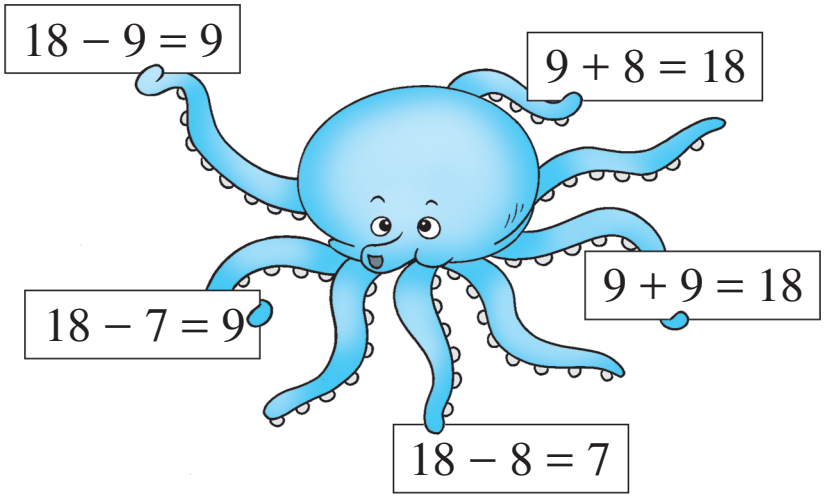