15 單數和雙數(1 — 20)

姓名：_____

班別：_____ 日期：_____

我答對了：0-3 題 4-7 題 8-10 題

填一填、圈一圈。

1

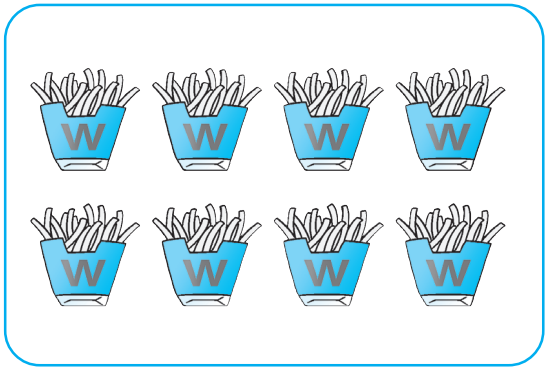

共有 ____ 包，

這是(單數 / 雙數)。

2

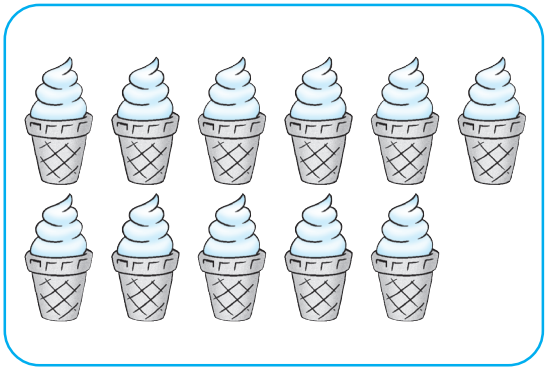

共有 ____ 杯，

這是(單數 / 雙數)。

3

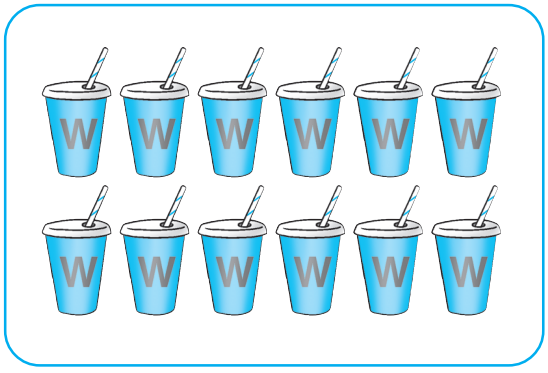

共有 ____ 杯，

這是(單數 / 雙數)。

4

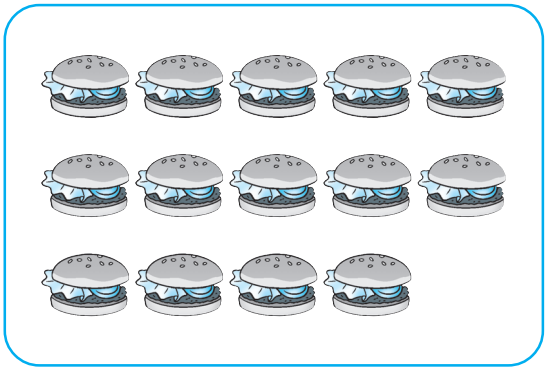

共有 ____ 個，

這是(單數 / 雙數)。

5

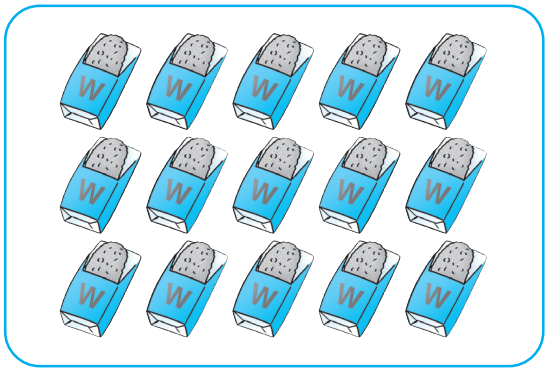

共有 ____ 塊，

這是(單數 / 雙數)。

6

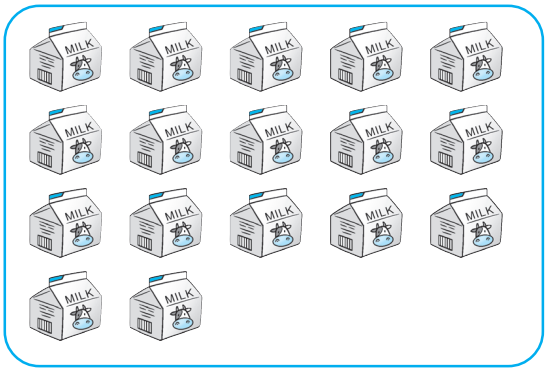

共有 ____ 盒，

這是(單數 / 雙數)。

依指示填色。

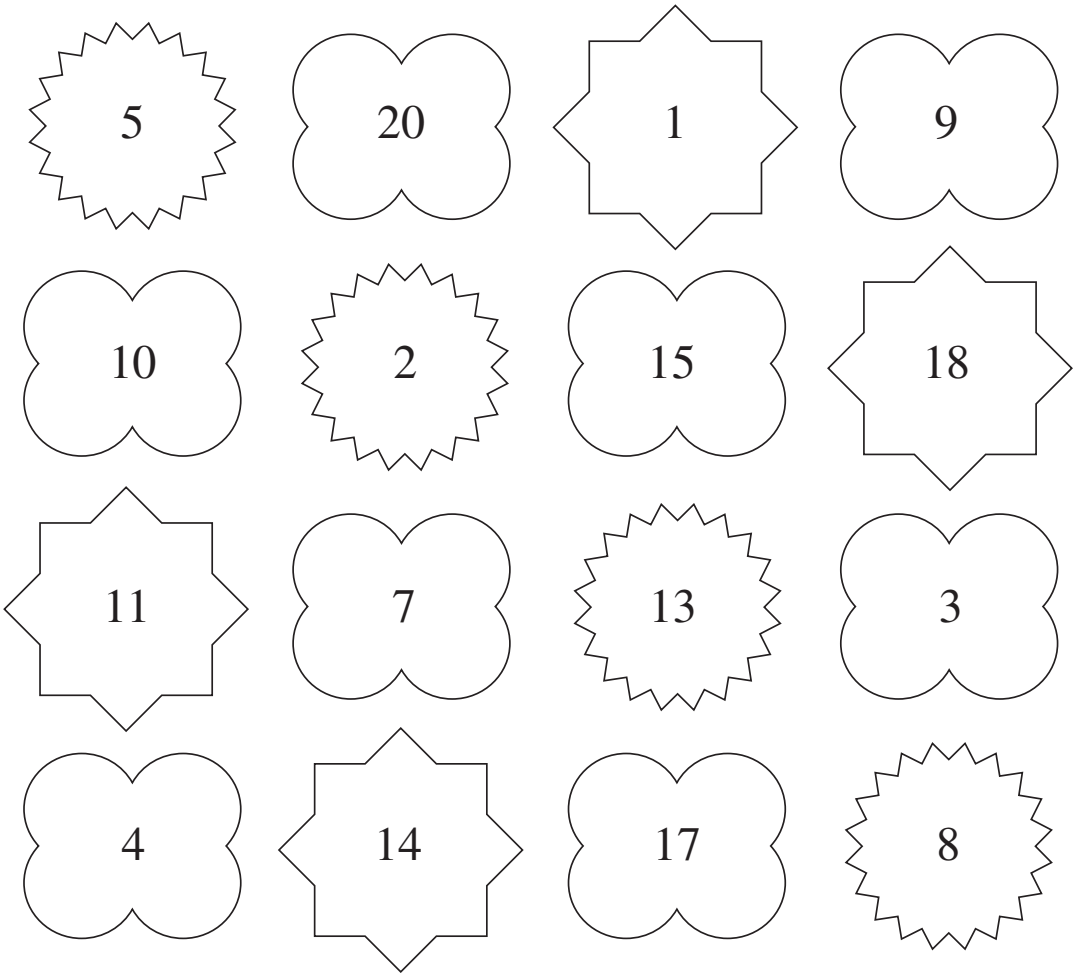

7 把編號是單數的圖形填上黃色。

8 把編號是雙數的圖形填上綠色。

依指示在 ⬠ 內填寫適當的數。

9 12 至 20 以內的單數

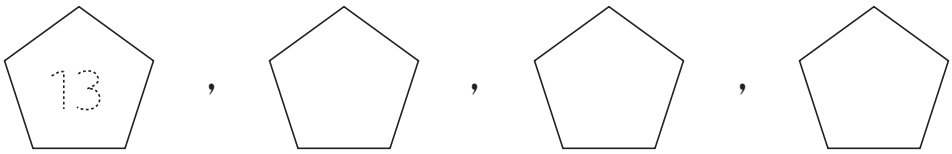

10 7 至 15 以內的雙數

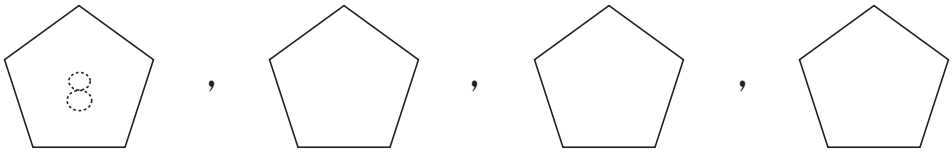